9.

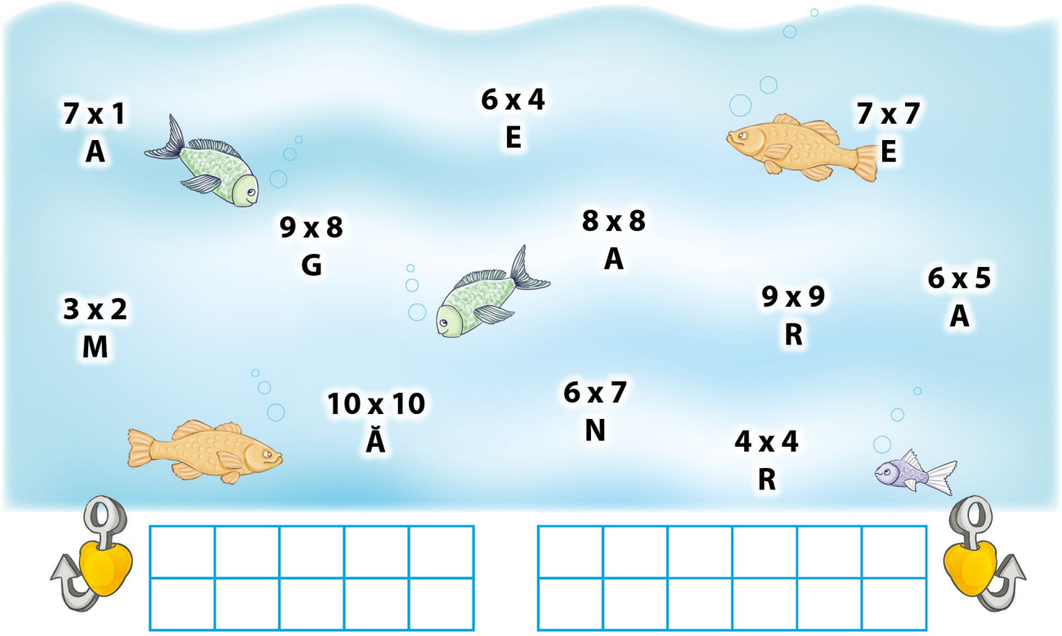

Ordonează crescător produsele, scrie litera corespunzătoare fiecăruia și vei afla unde se varsă Dunărea.

10.

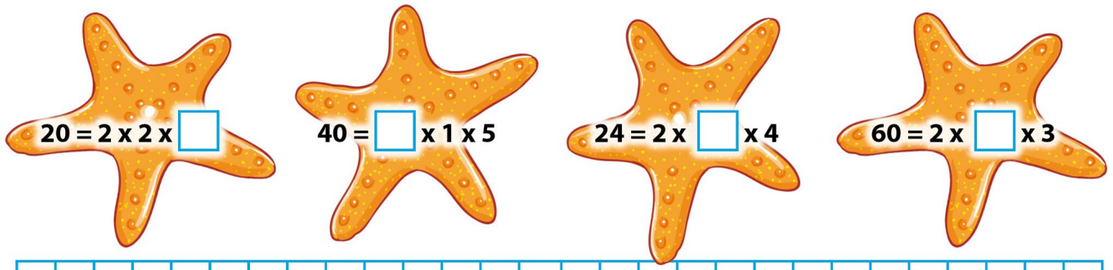

Factorii din exercițiile date s-au ascuns printre steluțe. Calculează și completează.

11.

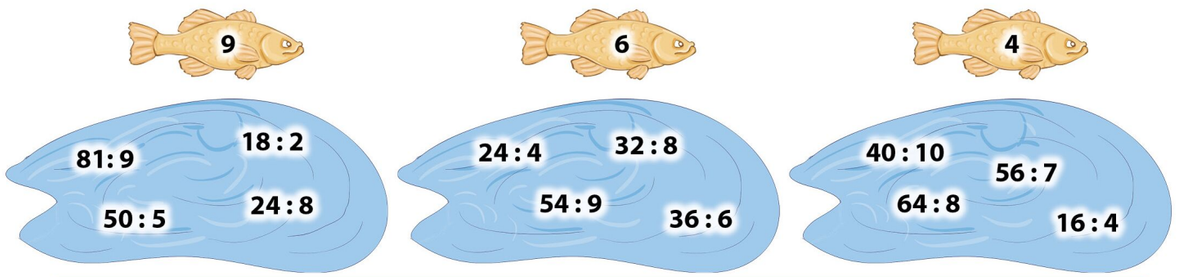

Încercuiește în fiecare lac doar împărțirile care au câtul scris pe peștișor.

12. În trei bazine sunt 232 de pești. În primele două sunt 143 de pești, iar în ultimele două sunt 182 de pești. Câți pești sunt în fiecare bazin?

13.

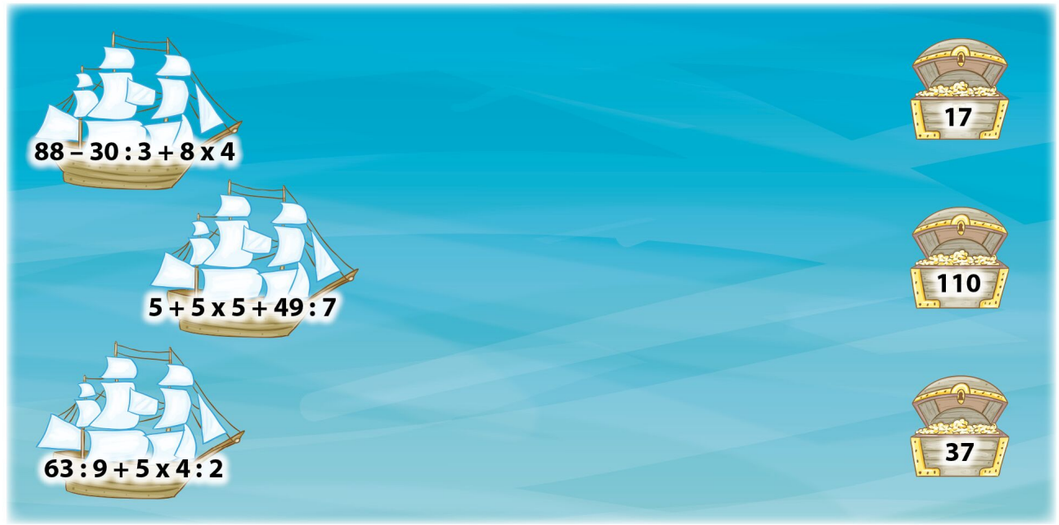

Urmărește ordinea efectuării operațiilor și trasează linii de la fiecare barcă la comoara la care va ajunge.

14. Tudor și-a propus să prindă 23 de pești. În prima zi a prins 7 pești, iar a doua zi 9 pești. Câți pești trebuie să mai prindă?

15.

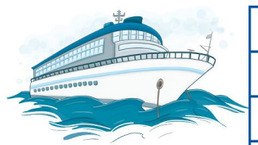

Ajută vaporul să ajungă în port. Indică-i drumul pe care trebuie să meargă, alegând doar numerele care se împart la 8.

72	12	52	28	46
25	32	64	74	72
44	63	60	16	55
12	52	41	54	39
91	38	27	82	20

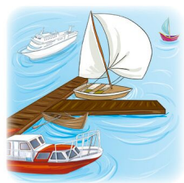

Ştiai că...?

- În lume există peste un milion de specii de insecte.
- O muscă trăieşte numai 14 zile.
- Dacă ar realiza singură 1 kg de miere, o albină ar trebui să facă 40.000 de zboruri.
- Până acum au fost descoperite 70.000 de specii de păianjeni.
- O specie de viespi îşi alege ca material pentru căptuşit culcuşul petalele de mac.

12. Ordonează crescător rezultatele și vei putea completa informația.

Insectele _____

72 : 8 + 19 = **cel**	42 + 6 x 5 = **de**	2 x 4 x 4 = **mai**
3 x 9 + 27 = **grup**	48 : 6 x 6 = **numeros**	
7 x 8 – 37 = **sunt**	100 : 10 x 9 = **animale**	

13.

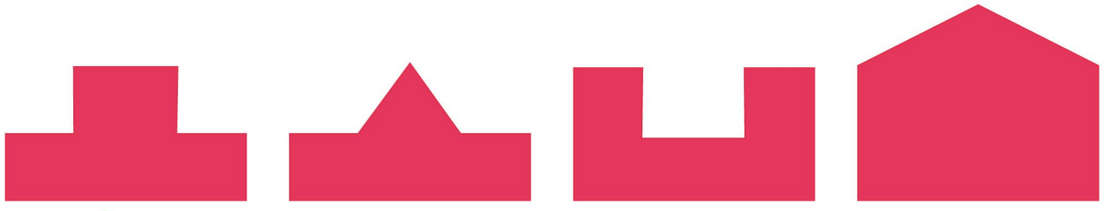

Încercuiește desenele care se pot combina pentru a obține un dreptunghi.

14.

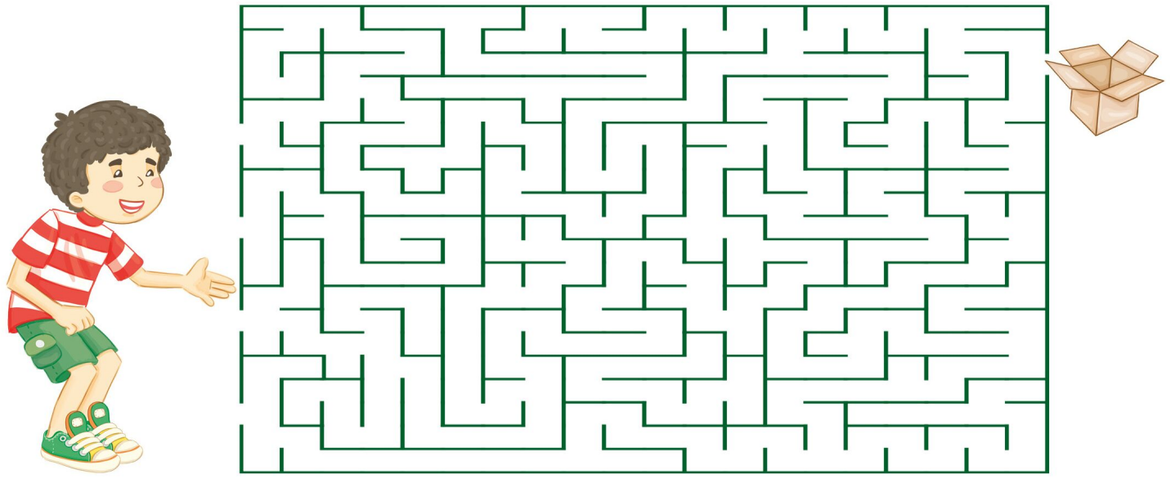

Ajută-l pe copil să ajungă la cutia cu licurici.

15.

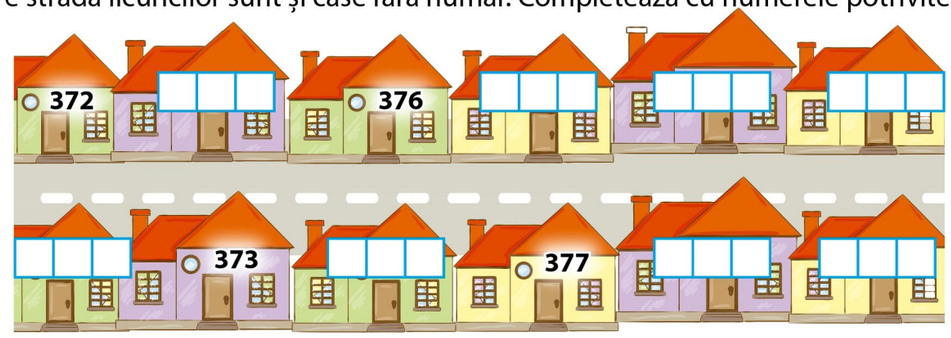

Pe strada licuricilor sunt și case fără număr. Completează cu numerele potrivite.

16. Licuriciul îți cere ajutorul. Știind că sub figurile de același fel se ascund aceleași cifre, descoperă cifrele ascunse.

○ – 11 = 12 □ : △ = 8

□ – ○ = 17 △ x □ = 30

17.

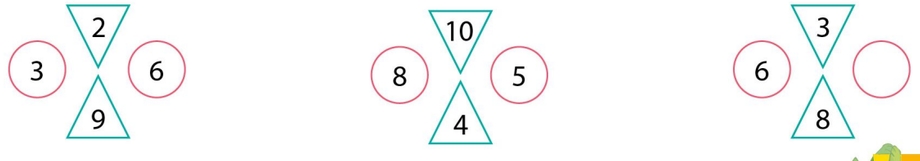

Ghicește legătura dintre numerele din fiecare figură și apoi descoperă numărul care lipsește.

11.

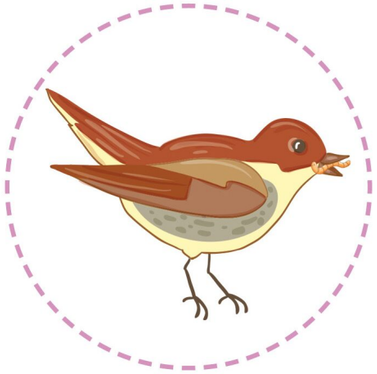

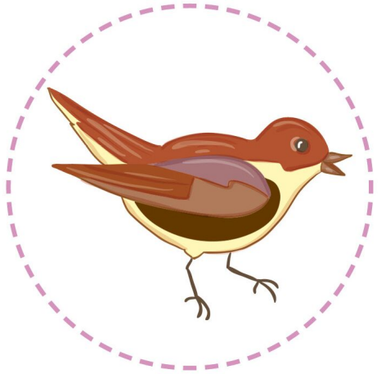

Găsește 4 diferențe între cele două privighetori.

12. Pune semnele **„x"** sau **„:"** la locul potrivit pentru a putea rezolva următoarele operații.

8 ☐ 4 ☐ 7 = 14

24 ☐ 3 ☐ 5 = 40

2 ☐ 2 ☐ 2 ☐ 2 = 16

30 ☐ 5 ☐ 2 = 3

13.

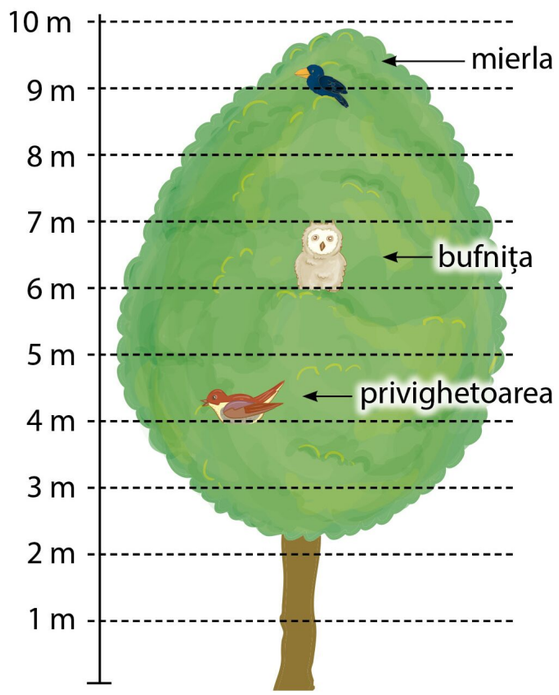

Într-un copac se află o bufniță, o privighetoare și o mierlă. La ce înălțime se află fiecare pasăre?

– mierla ☐ m

– bufnița ☐ m

– privighetoarea ☐ m

Află diferența de înălțime dintre:

a) mierlă și privighetoare

b) bufniță și privighetoare

14.

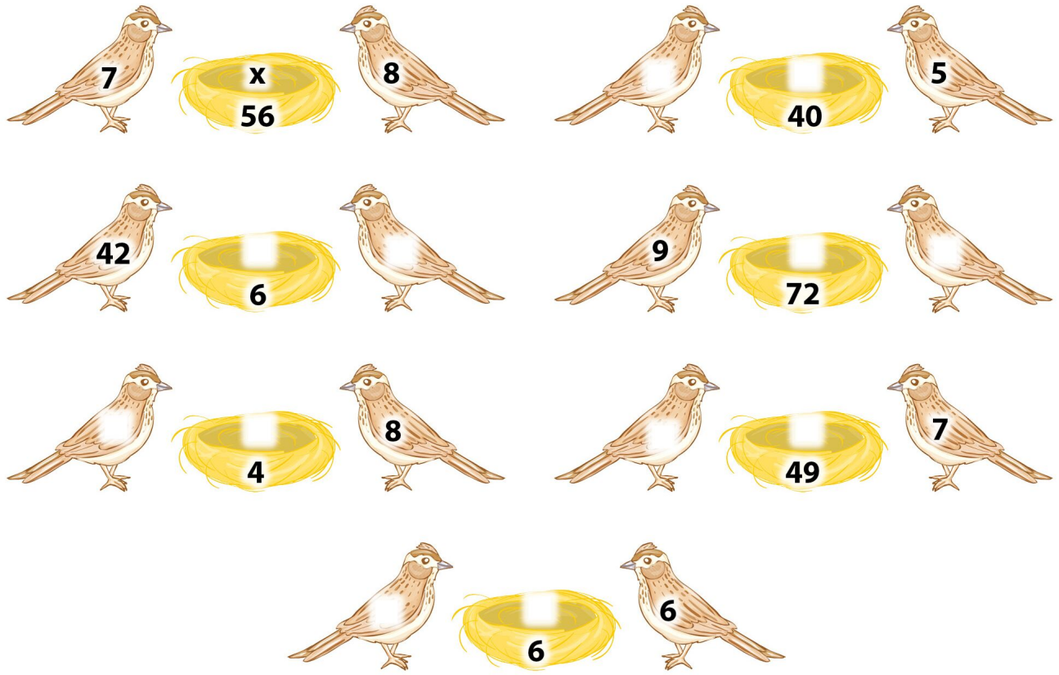

Completează cu numerele și semnele potrivite.

15. Știind că 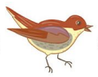 = **8**, 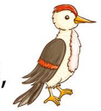 = **2** și 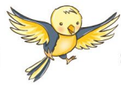 = **4**, află:

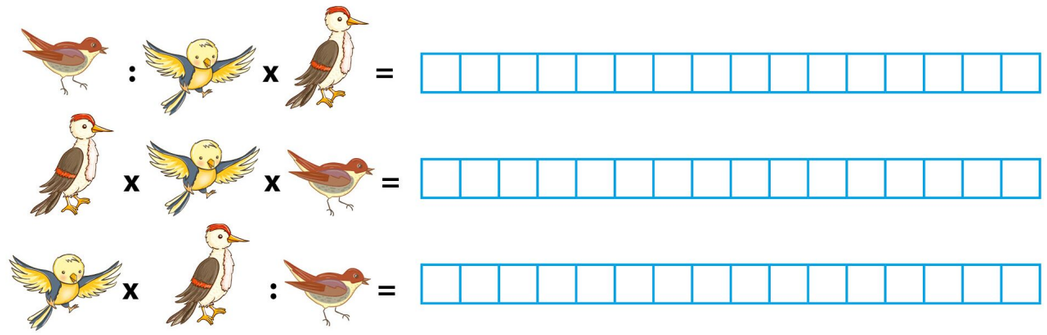

16.

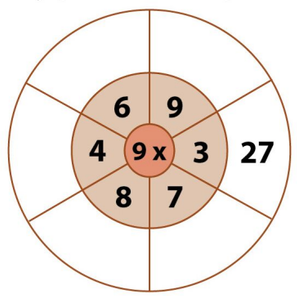

a) Înmulțește numerele și scrie rezultatele.

b)

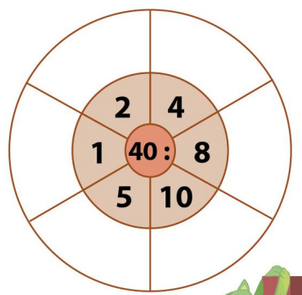

Împarte numerele și scrie rezultatele.

8.

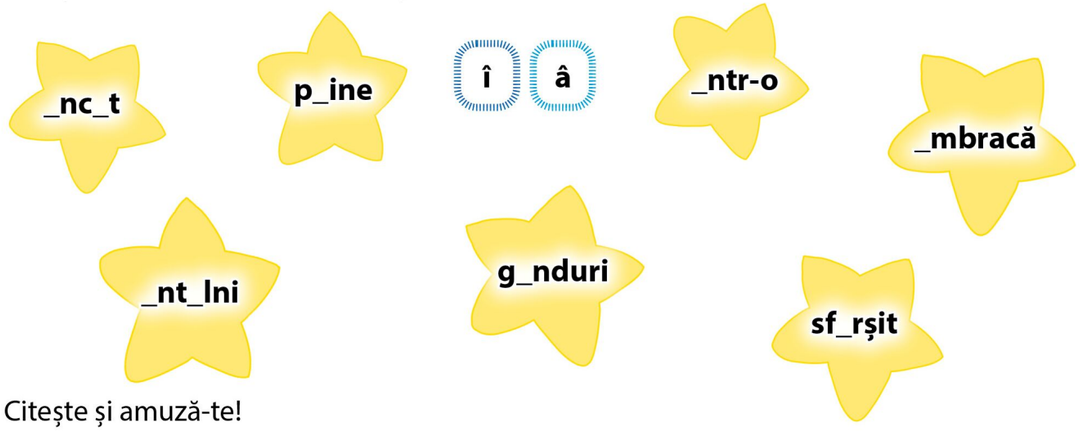

Cuvintele de pe steluțe au fost acoperite de câte un norișor, iar anumite litere nu se văd. Completează-le cu cele din căsuțe.

9. Citește și amuză-te!

Mama îi dă lui Ionică un pachet cu bomboane și-i spune:
– Împarte-le frățește cu Andrei.
– Ce înseamnă „frățește”, mamă?
– Oprește pentru tine mai puține și dă-i fratelui tău mai multe, răspunde mama.
– Mamă, mai bine îi dau lui Andrei pachetul cu bomboane, să le împartă el.

10.

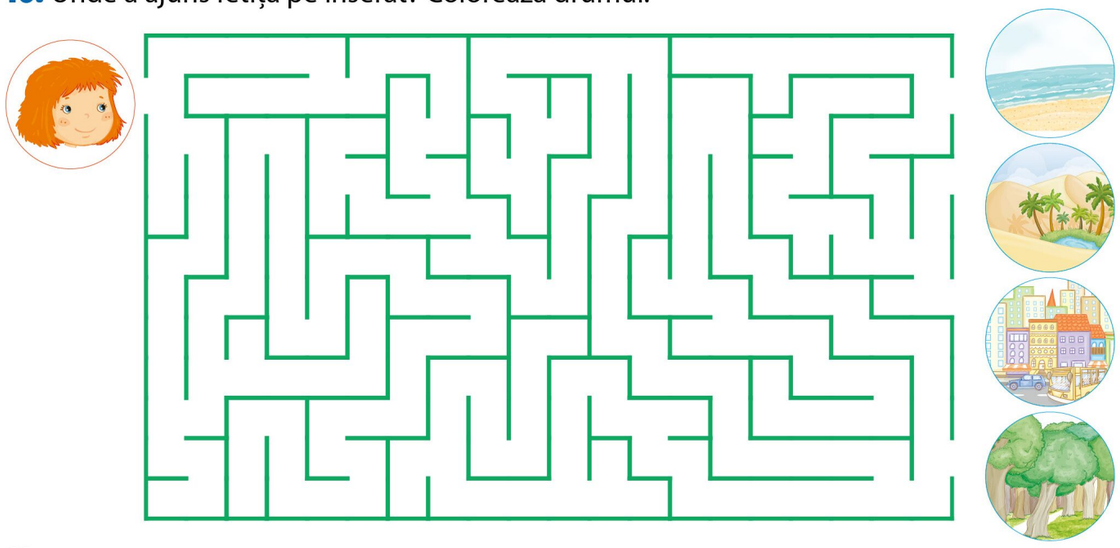

Unde a ajuns fetița pe înserat? Colorează drumul.

11.

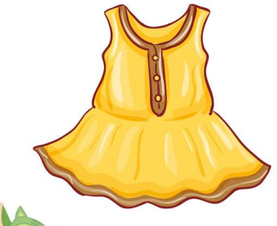

Află câți metri avea firul de aur din care era țesută tunica fetiței, rezolvând exercițiul.

47 + (7 x 8 + 397) =

12. Calculează și ordonează crescător rezultatele pentru a afla cum a trăit fetița după întâmplarea din pădure.

279 + 221 = E	101 + 510 = I	688 + 278 = Ă	782 – 49 = C
473 – 317 = F	358 + 454 = T	389 + 355 = I	900 – 245 = R

13. Ce operații trebuie să pui între numere pentru a ajunge la rezultat?

40 ☐ 15 ☐ 13 ☐ 8 = 30

a) +; –; +.

b) –; +; –.

c) +; –; –.

14. Știind că fetița a plecat de pe câmp la ora 15 și 20 de minute și a ajuns în pădure la ora 18 și 20 de minute, cât a durat călătoria ei?

15. În pădure, fetița a numărat 22 de fagi, cu 8 mai mulți stejari, și un număr de mesteceni egal cu cel al fagilor și stejarilor la un loc. Câți copaci a numărat fetița?

16. Stând în pădure, fetița a observat că, la un interval de 5 minute, pe cer apare un nor. De câte ori apare norul într-un sfert de oră?

17. Câte monede de aur a adunat fetița?

(8 x 9) + (8 x 6) + (9 x 9) + (36 : 4) =

11. Ce reguli de politețe din poezie:

a) au fost respectate;

b) nu au fost respectate?

12. Ordonează crescător numerele pentru a afla cum trebuie să fim în orice împrejurare.

412 I	121 P	563 T	606 I	723 C
201 O	880 O	992 I	342 L	909 Ș

13.

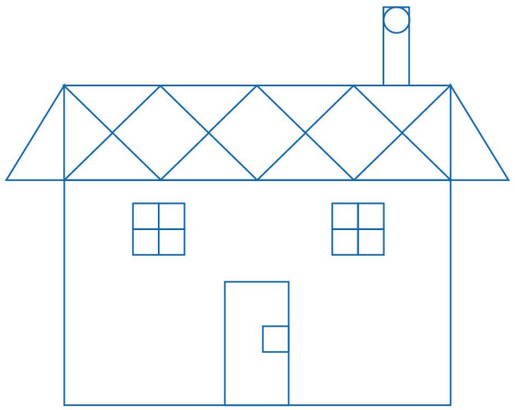

Numără figurile geometrice din care este alcătuită casa.

=

=

=

=

14.

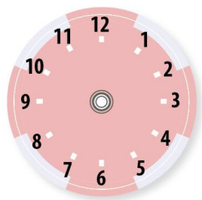

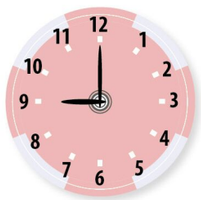

Băiețelul se trezește în fiecare dimineață la ora 7:00. Fixează pe primul ceas această oră. Al doilea ceas indică ora la care se culcă. Completează-o în chenar.

15.

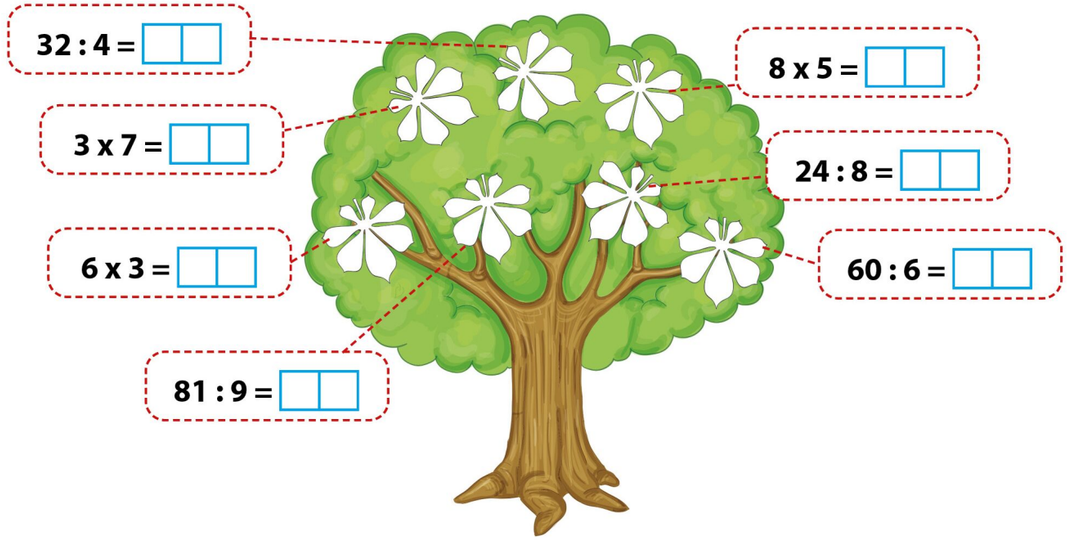

Colorează doar frunzele de castan care au ca rezultate numere impare.

16.

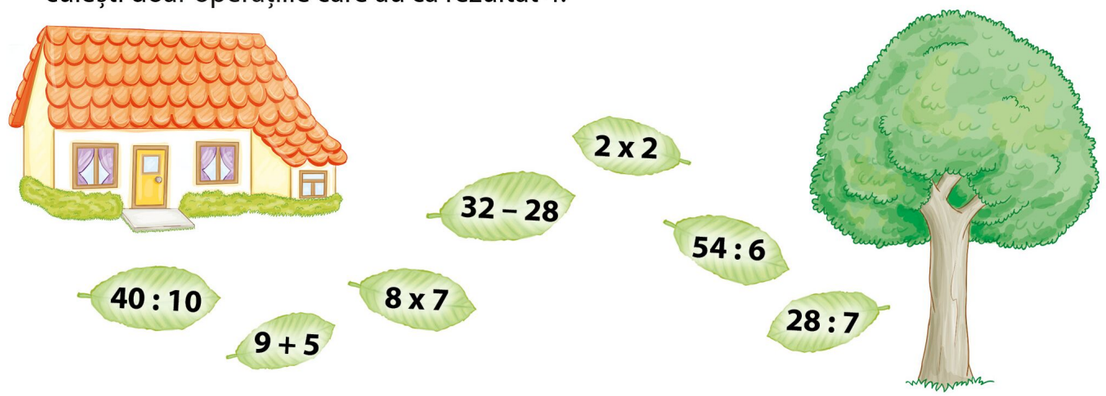

Drumul de la casă la castan este misterios. Pentru a-l putea parcurge, trebuie să încercuiești doar operațiile care au ca rezultat 4.

17.

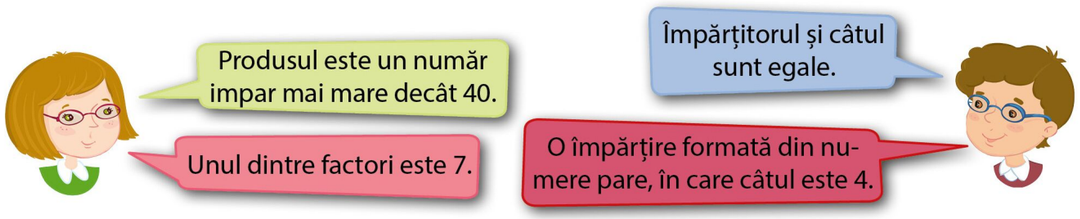

Descoperă ce numere poartă trecătorii, ținând cont de indicațiile date.

Celălalt factor:

Deîmpărțitul: